# Tijd voor klokkijken!

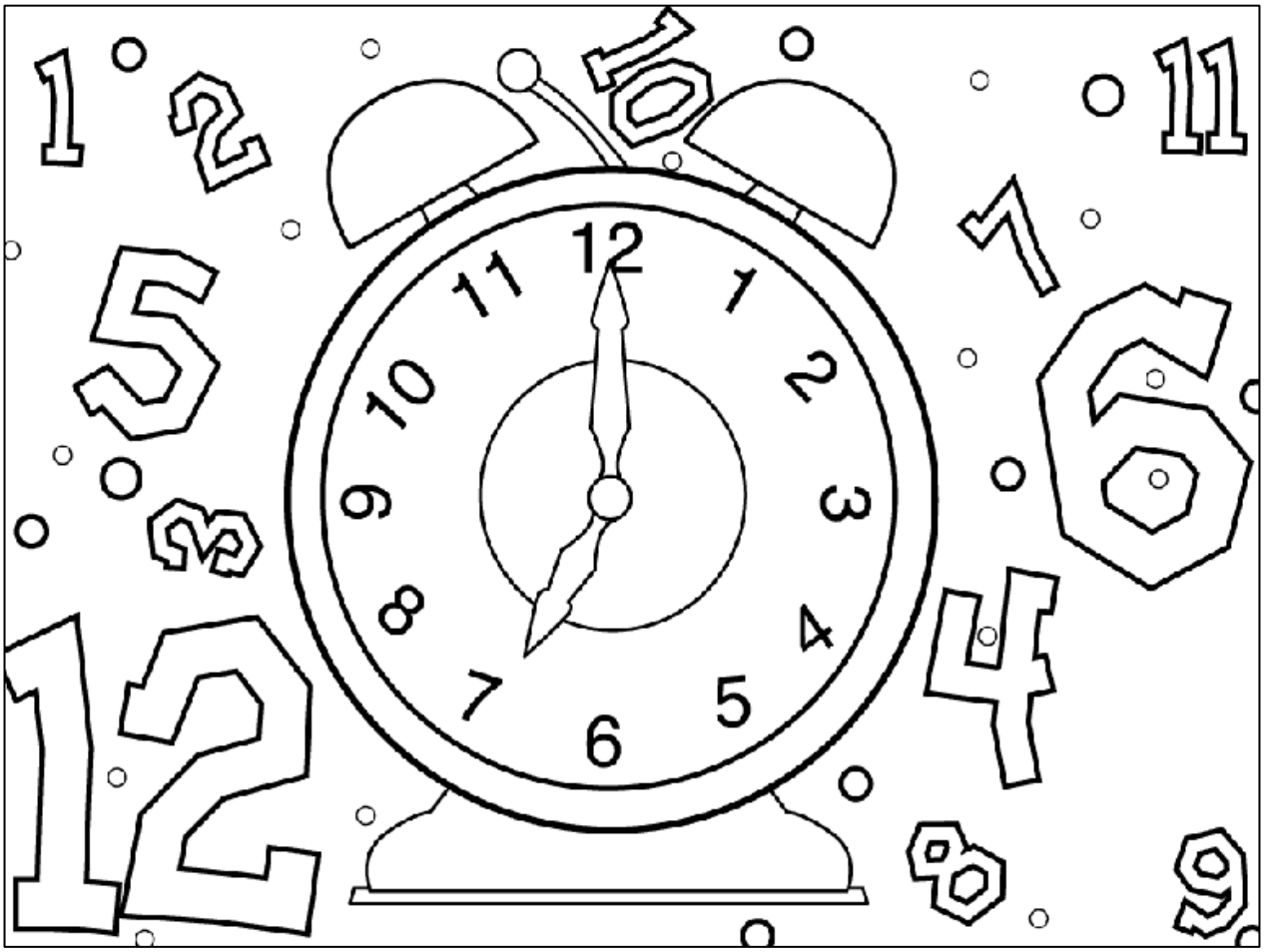

Dit boekje is van: .....

http://allesvoordejuf.blogspot.nl

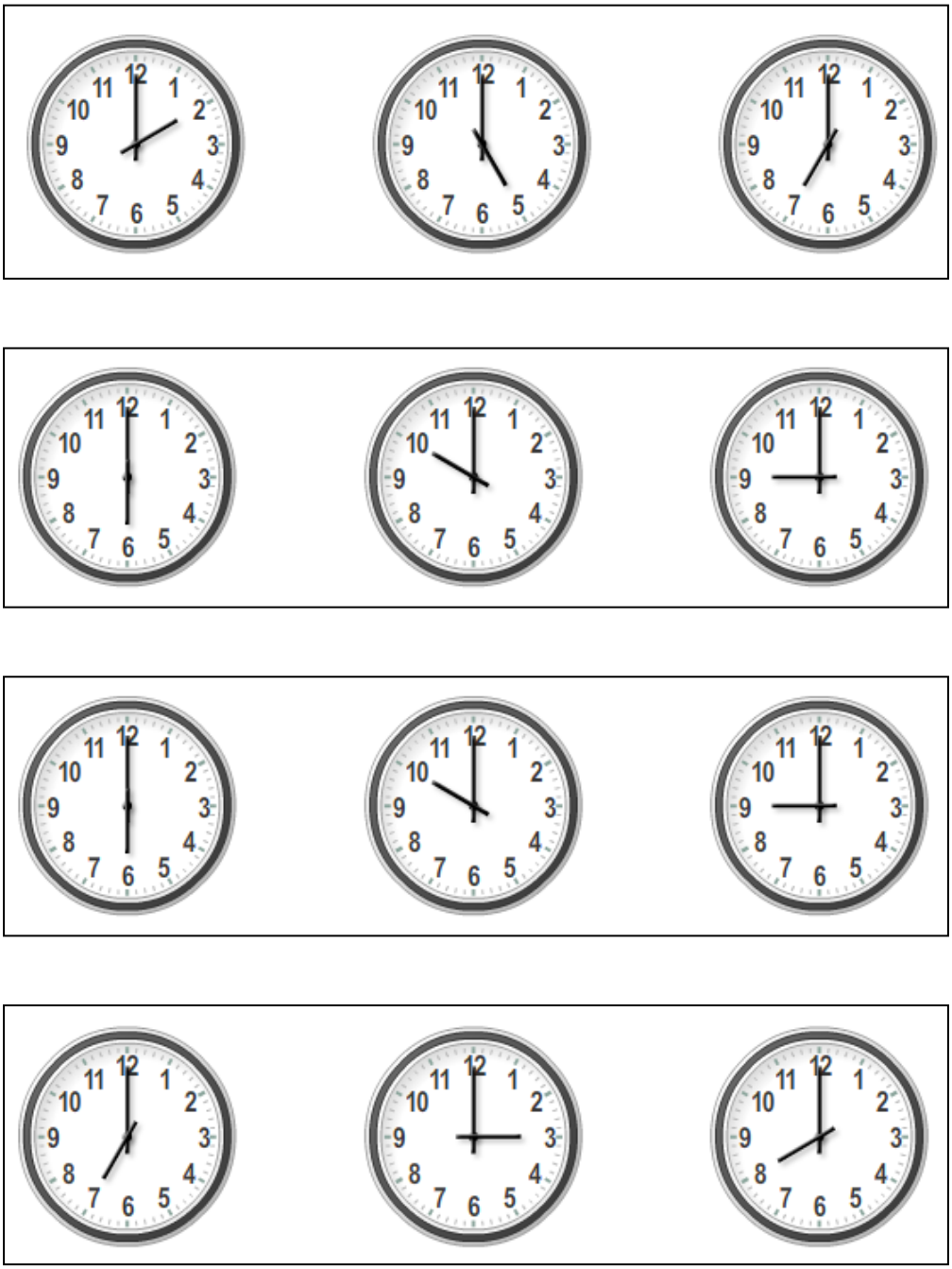

Je ziet dat elke klok een lange wijzer heeft.
Kleur elke lange wijzer rood.
Elke klok heeft ook een korte wijzer.
Kleur elke korte wijzer blauw.

Naar welk cijfer wijst de lange wijzer elke keer? ……..

De lange wijzer vertelt je dat het een heel uur is.
De korte wijzer vertelt je hoeveel uur het is.

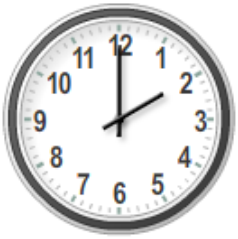

Op deze klok is het dus twee uur.

**Weet je ook hoe laat het op deze klokken is?**

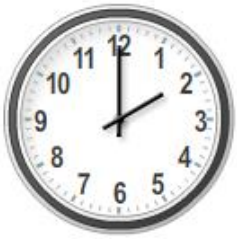

- - - - - - - - - - - - - - - - - -

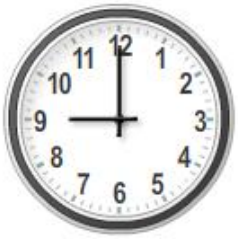

- - - - - - - - - - - - - - - - - -

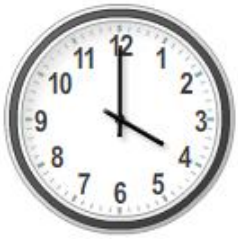

- - - - - - - - - - - - - - - - - -

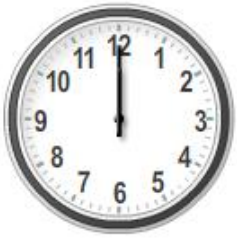

- - - - - - - - - - - - - - - - - -

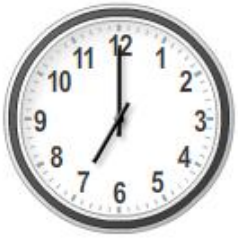

- - - - - - - - - - - - - - - - - -

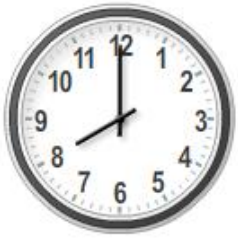

- - - - - - - - - - - - - - - - - -

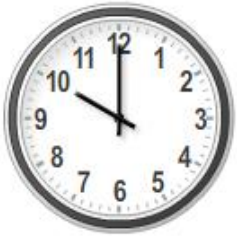

- - - - - - - - - - - - - - - - - -

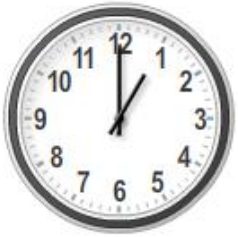

- - - - - - - - - - - - - - - - - -

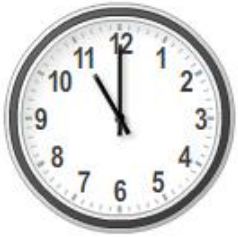

- - - - - - - - - - - - - - - - - -

**Teken in elke klok de wijzers op de goede plek.**

Denk er aan:
De lange wijzer vertelt je dat het een heel uur is.
De korte wijzer vertelt je hoeveel uur het is.

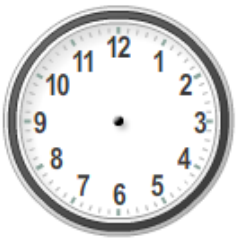

8 uur

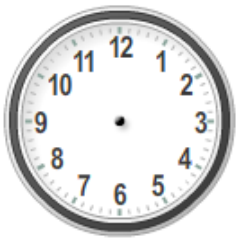

5 uur

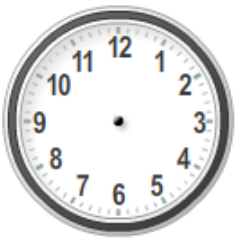

7 uur

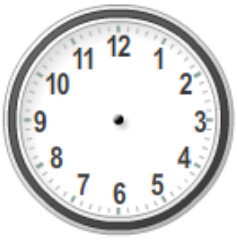

11 uur

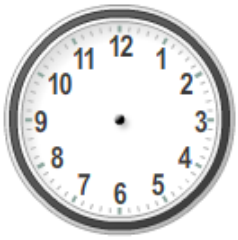

6 uur

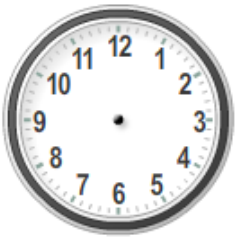

3 uur

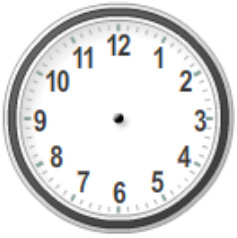

10 uur

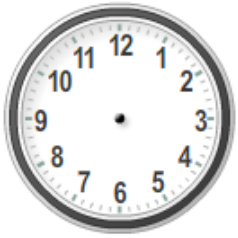

9 uur

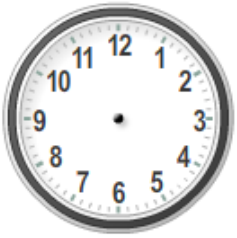

4 uur

# Weet je alles nog?

Vul bij elke klok in hoe laat het is.

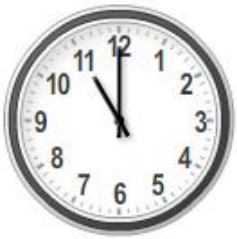

- - - - - - - - - - - - - - - - - -

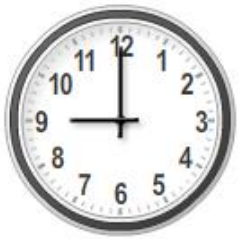

- - - - - - - - - - - - - - - - - -

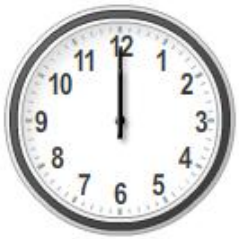

- - - - - - - - - - - - - - - - - -

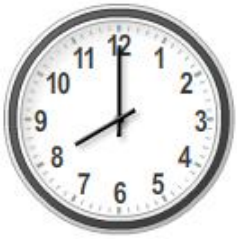

- - - - - - - - - - - - - - - - - -

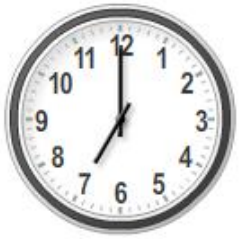

- - - - - - - - - - - - - - - - - -

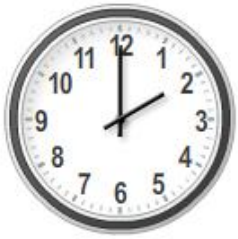

- - - - - - - - - - - - - - - - - -

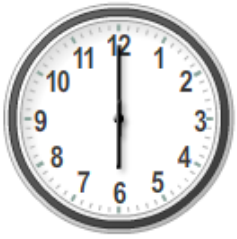

- - - - - - - - - - - - - - - - - -

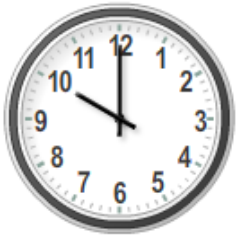

- - - - - - - - - - - - - - - - - -

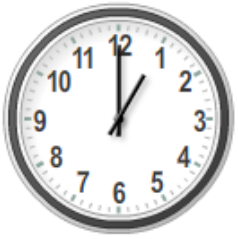

- - - - - - - - - - - - - - - - - -

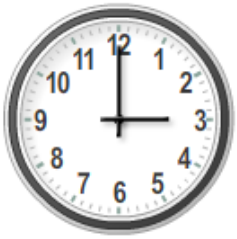

- - - - - - - - - - - - - - - - - -

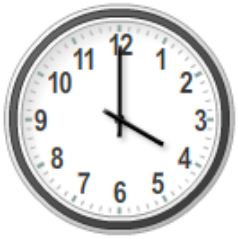

- - - - - - - - - - - - - - - - - -

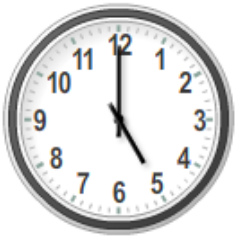

- - - - - - - - - - - - - - - - - -

# Weet je alles nog?

Teken bij elke klok de wijzers op de goede plek.

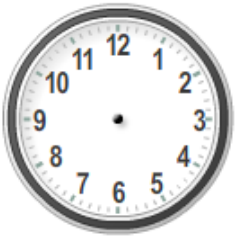

1 uur

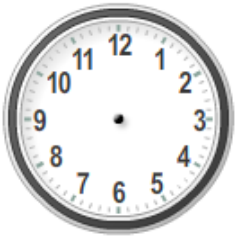

11 uur

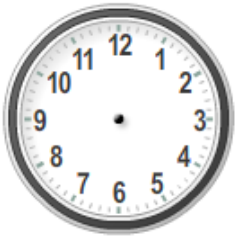

3 uur

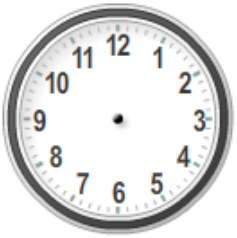

7 uur

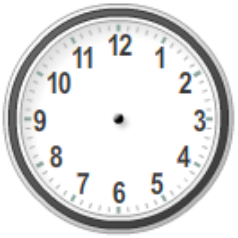

4 uur

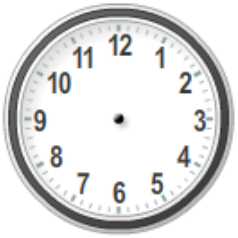

2 uur

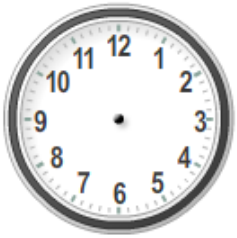

6 uur

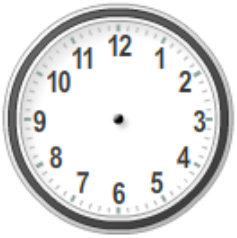

9 uur

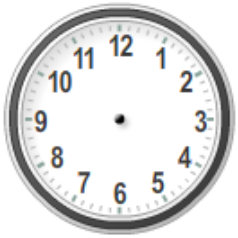

10 uur

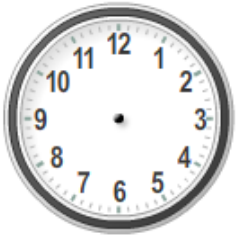

5 uur

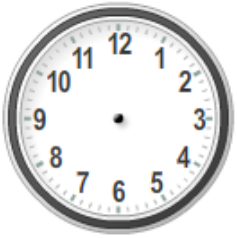

12 uur

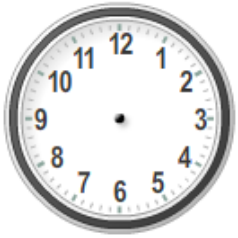

8 uur